1

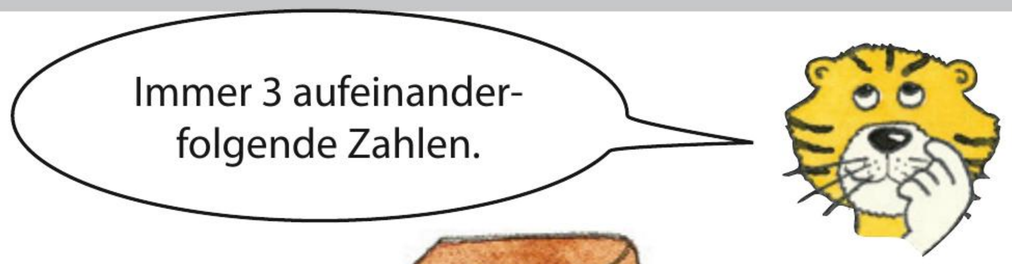

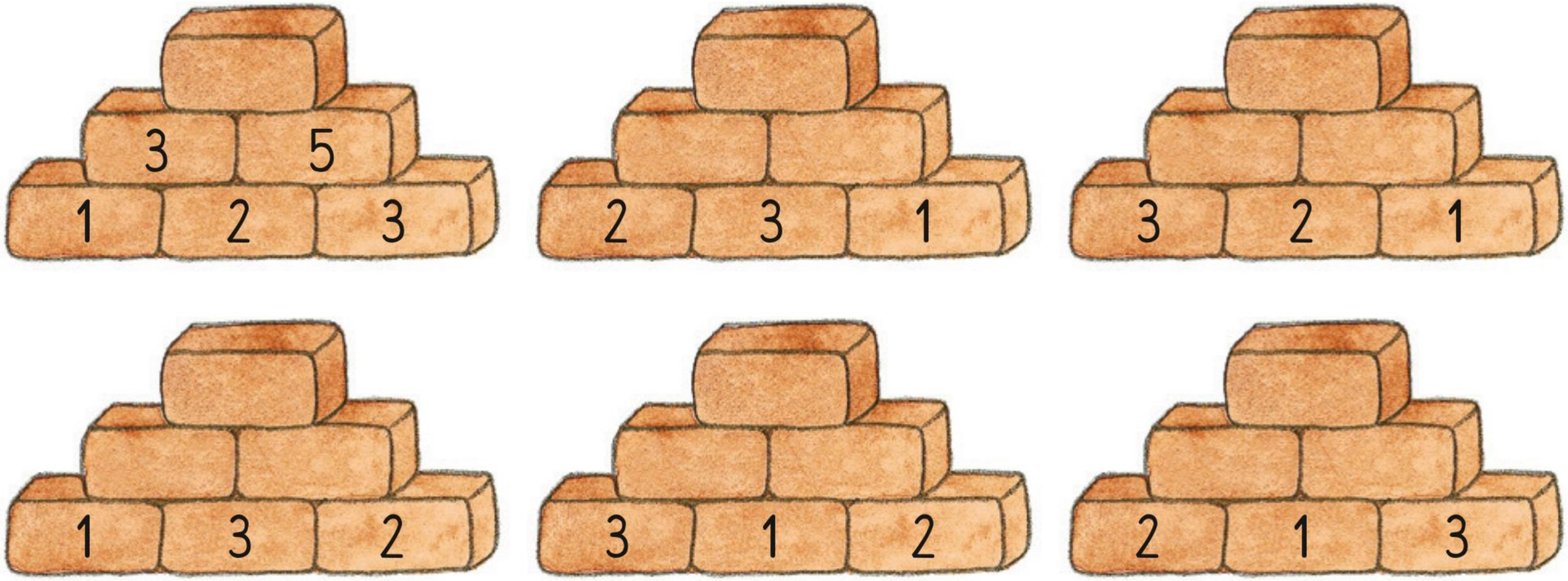

Was könnt ihr feststellen?

2

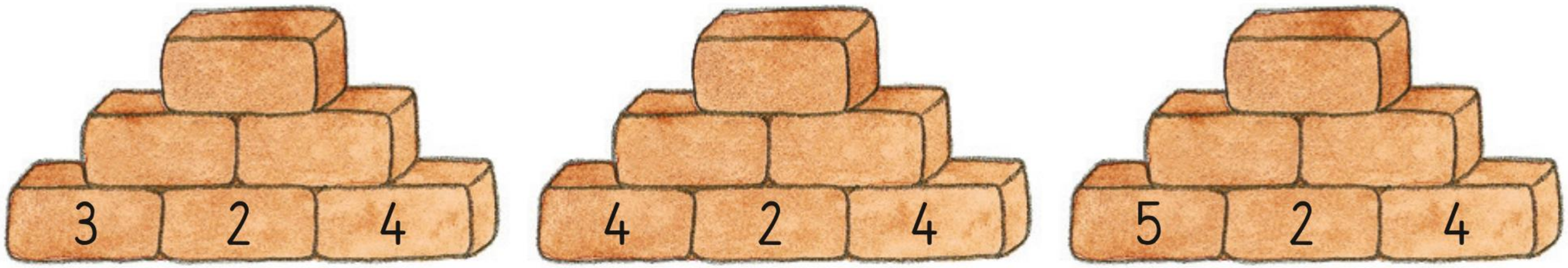

Hier verändert sich der linke Grundstein immer um +1. Was ändert sich dadurch? Vergleicht die drei Zahlenmauern und besprecht eure Lösungen.

© Bildungsverlag Lemberger

ab Seite 27